1. On souhaite tracer le motif ci-dessous en forme de losange.

Le motif **Losange**

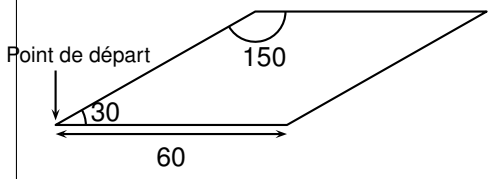

Le bloc **Losange**

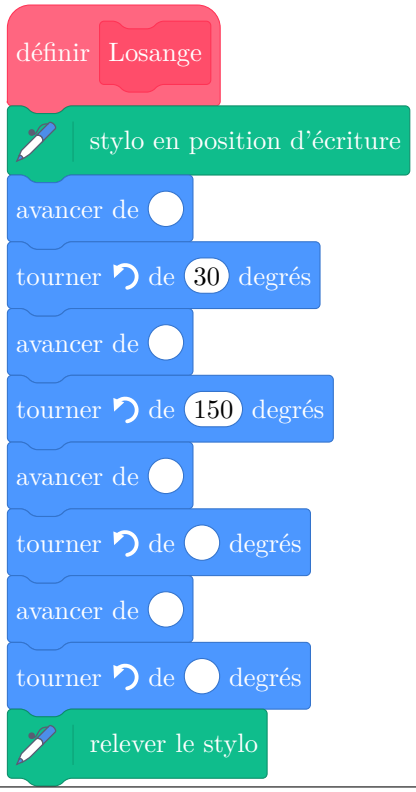

2.

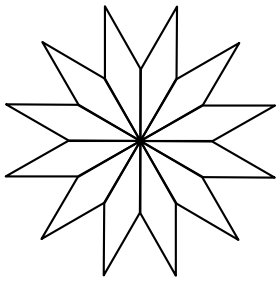

On souhaite réaliser la figure ci-dessous construite à partir du bloc **Losange** complété à la question 1.

MathALÉA

On rappelle que l'instruction 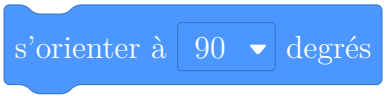

signifie que l'on se dirige vers la droite.

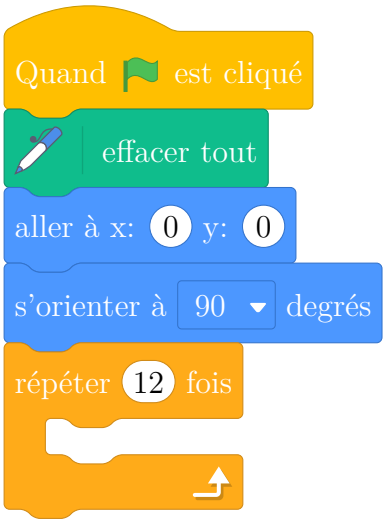

Parmi les instructions ci-dessous, indiquer sur votre copie, dans l'ordre, les deux instructions à placer dans la boucle ci-contre pour finir le script.

①	tourner de 30 degrés
②	tourner de 150 degrés
③	Losange
④	avancer de 600

MathALÉA