Margot a écrit le programme suivant. Il permet de dessiner avec trois touches du clavier.

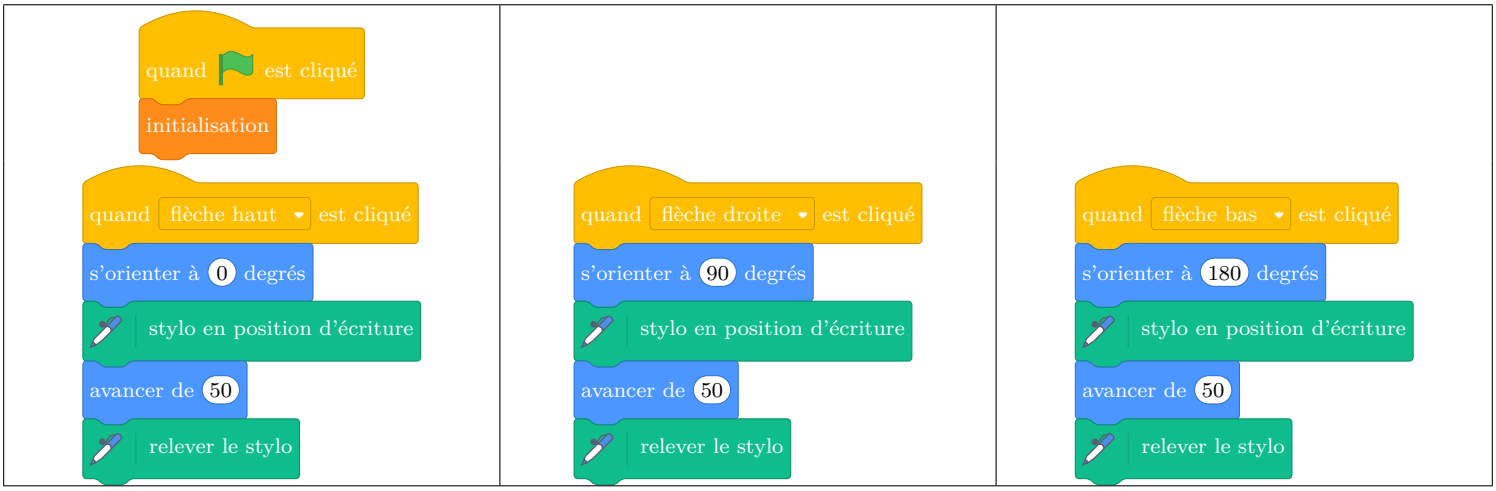

Pour information

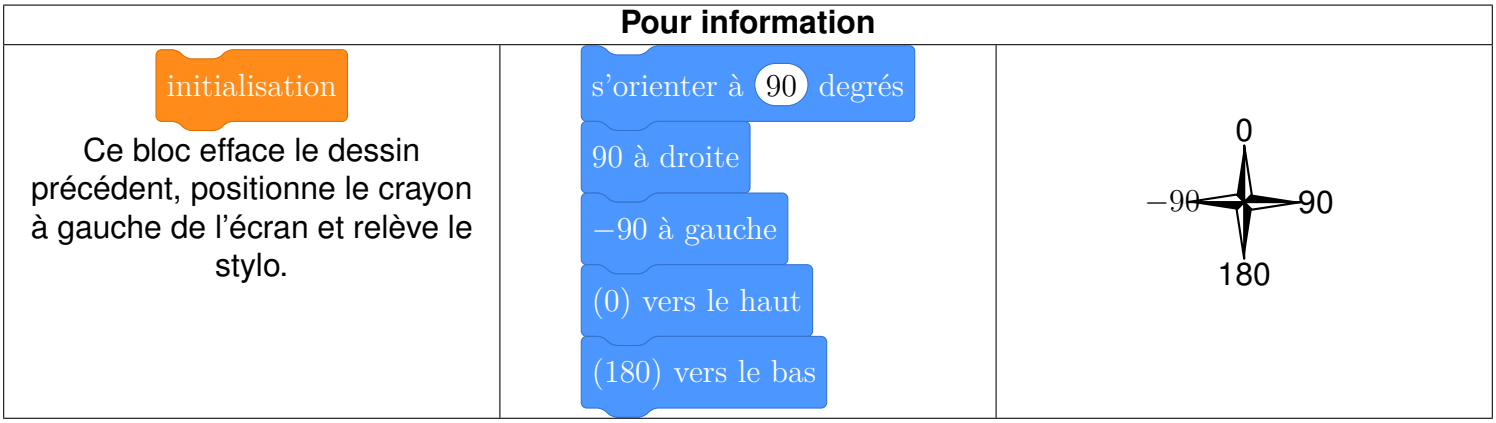

1.

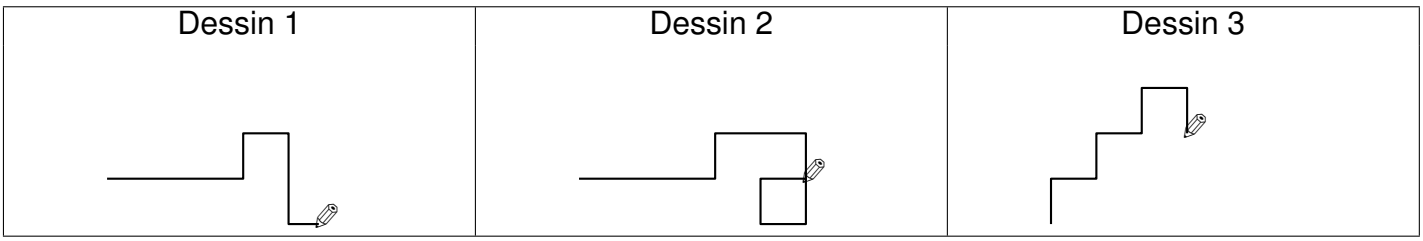

Parmi les trois dessins suivants, un seul ne pourra pas être réalisé avec ce programme. Lequel ? Expliquer.

2.

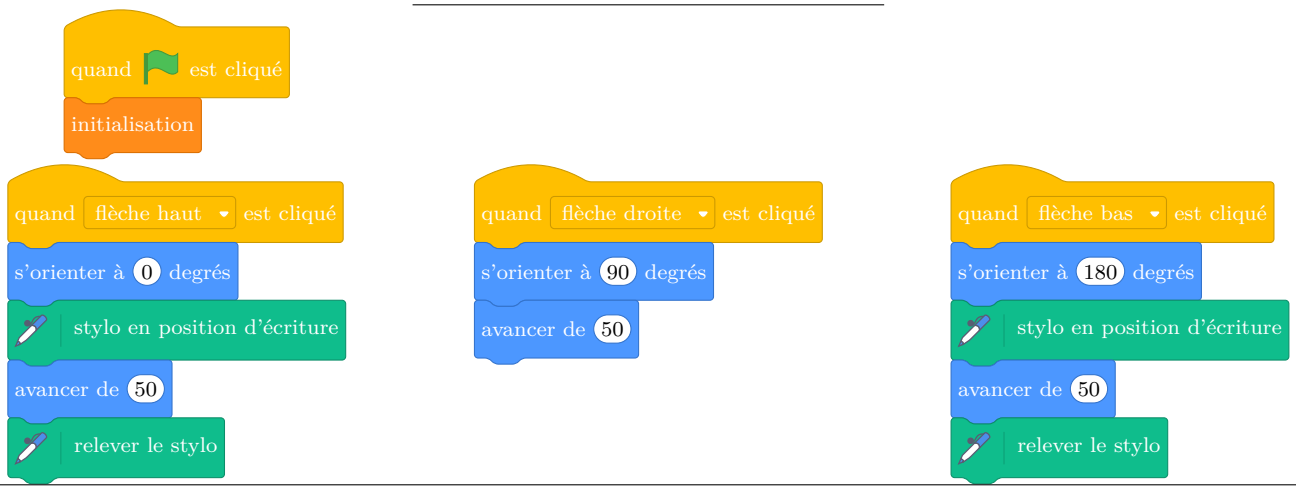

Julie a modifié le programme de Margot (voir ci-dessous). Que devient alors le dessin 3 avec le programme modifié par Julie ?

COOPMATHS CC BY SA

MathALÉA

Programme modifié par Julie