Margot a écrit le programme suivant. Il permet de dessiner avec trois touches du clavier.

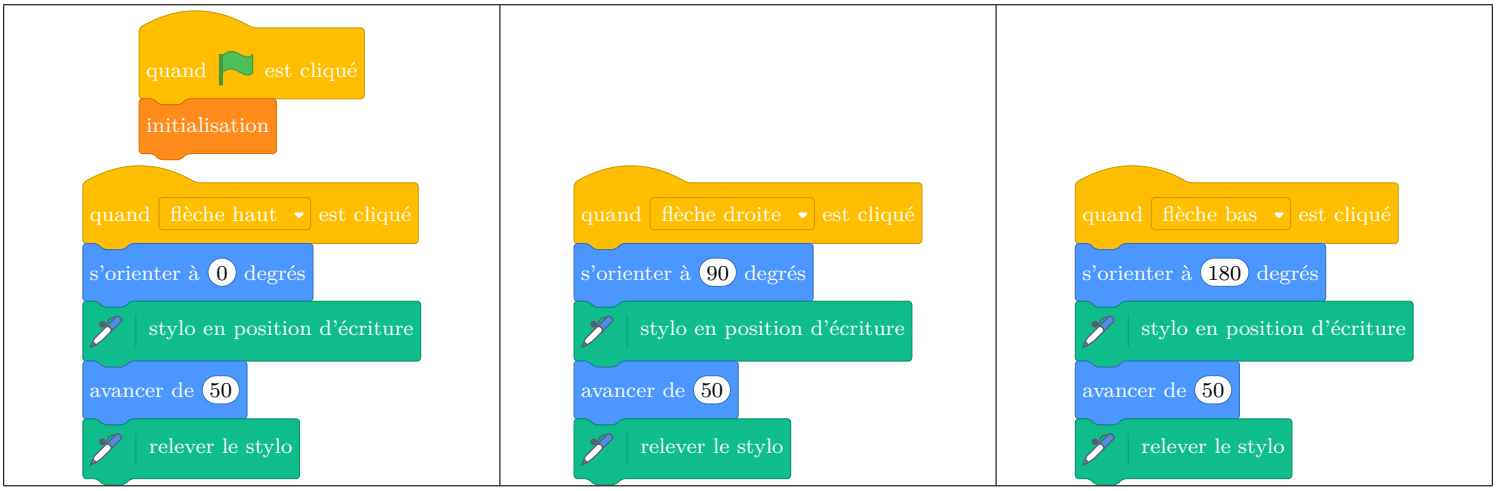

Pour information

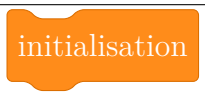

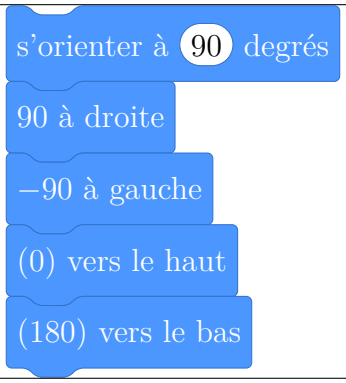

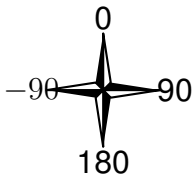

Ce bloc efface le dessin précédent, positionne le crayon à gauche de l'écran et relève le stylo.

1. Parmi les trois dessins suivants, un seul ne pourra pas être réalisé avec ce programme. Lequel ? Expliquer.

Dessin 1	Dessin 2	Dessin 3
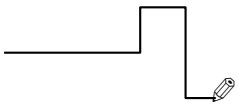	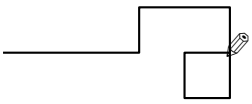	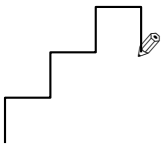

2.

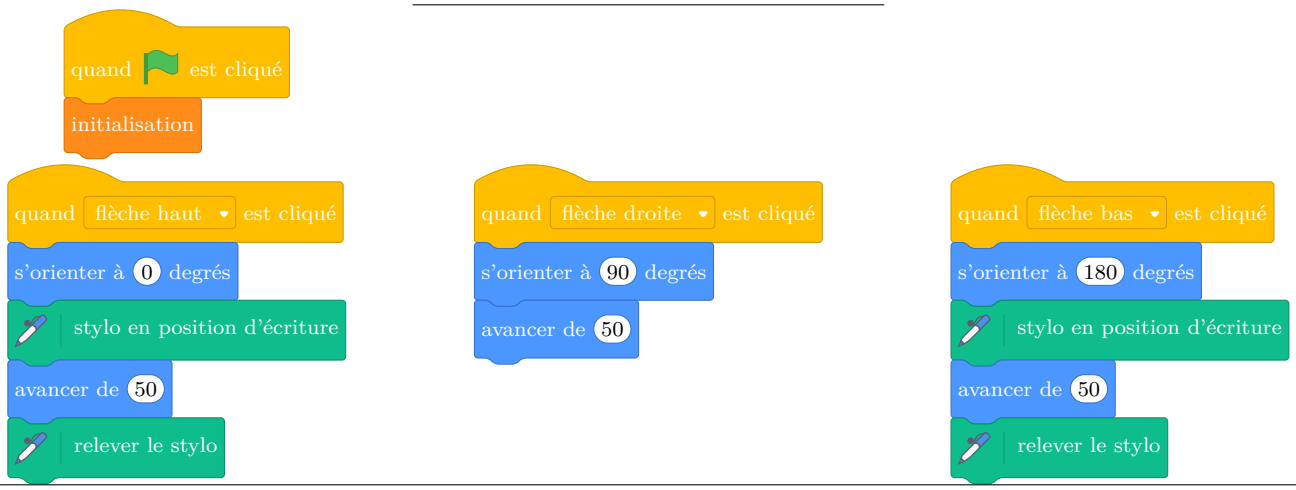

Julie a modifié le programme de Margot (voir ci-dessous). Que devient alors le dessin 3 avec le programme modifié par Julie ?

MathALÉA

Programme modifié par Julie

MathALÉA